EXERCICE - MESURER EN CENTIMÈTRES

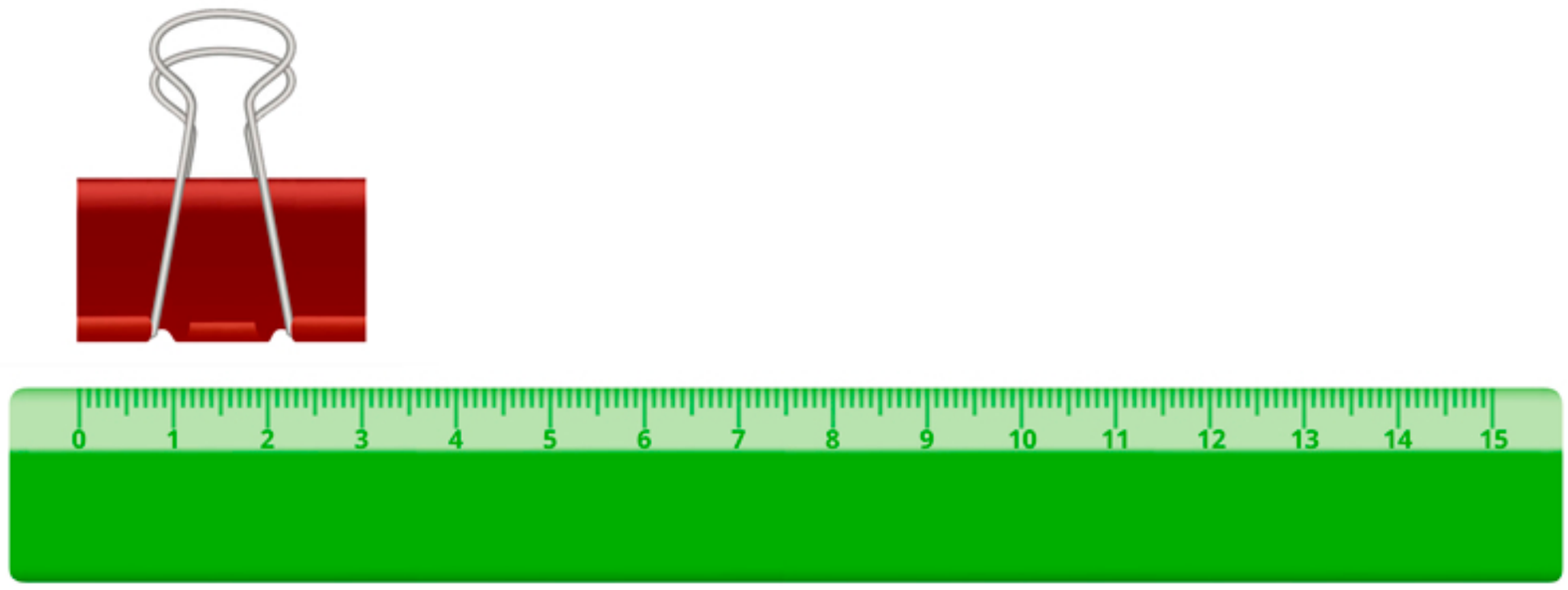

Observe la règle située sous chaque objet pour en définir sa longueur, en centimètres, et inscris le résultat dans le cadre de droite.

..... cm
centimètres

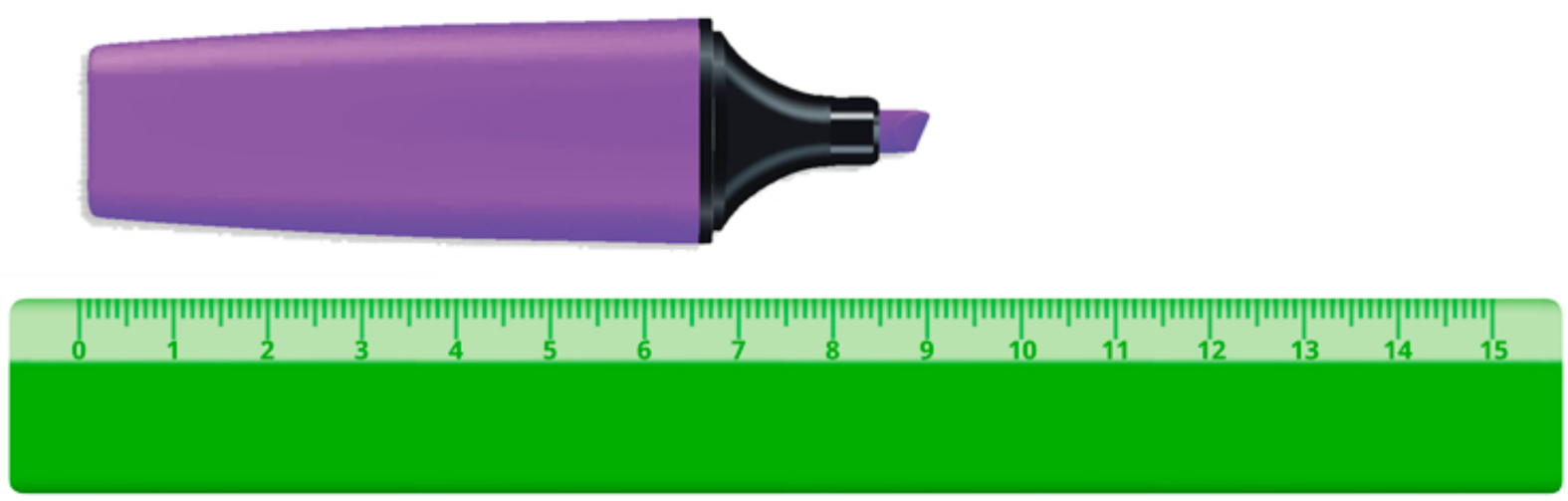

..... cm
centimètres

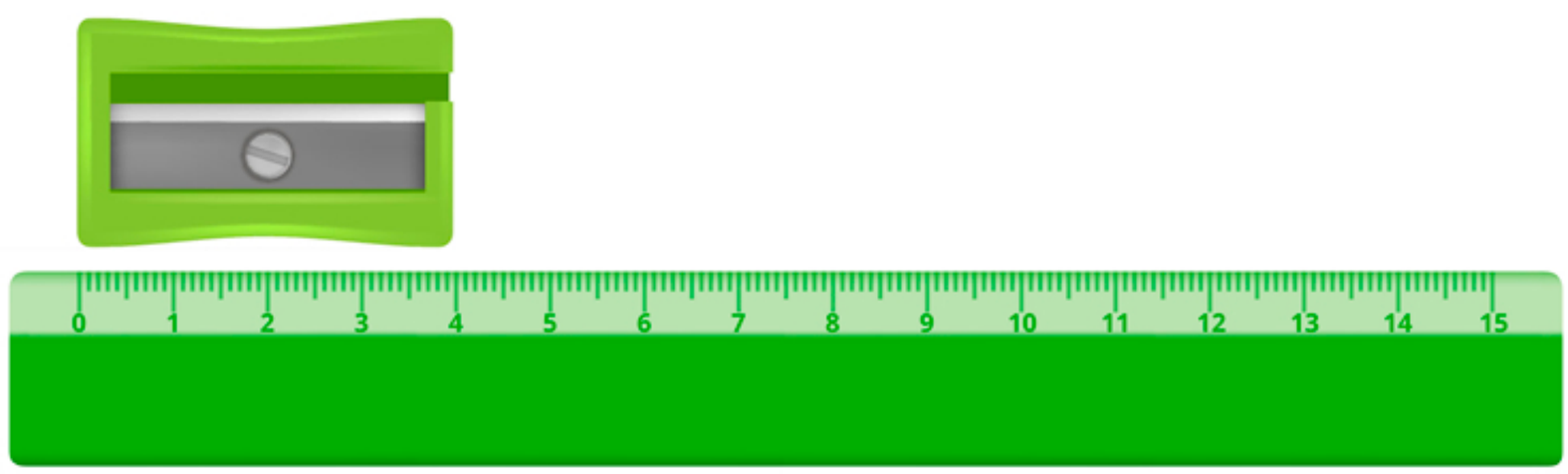

..... cm
centimètres

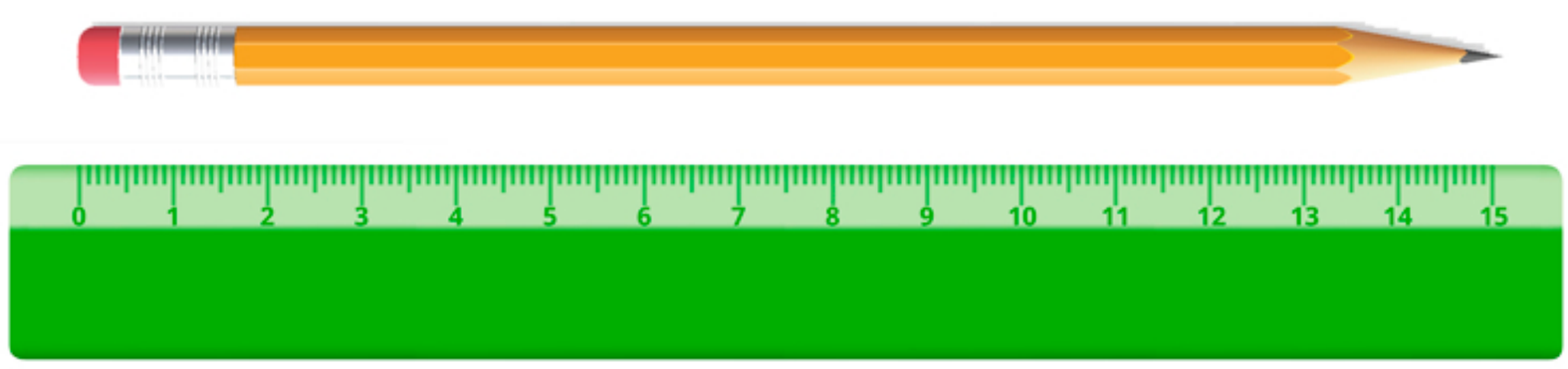

..... cm
centimètres

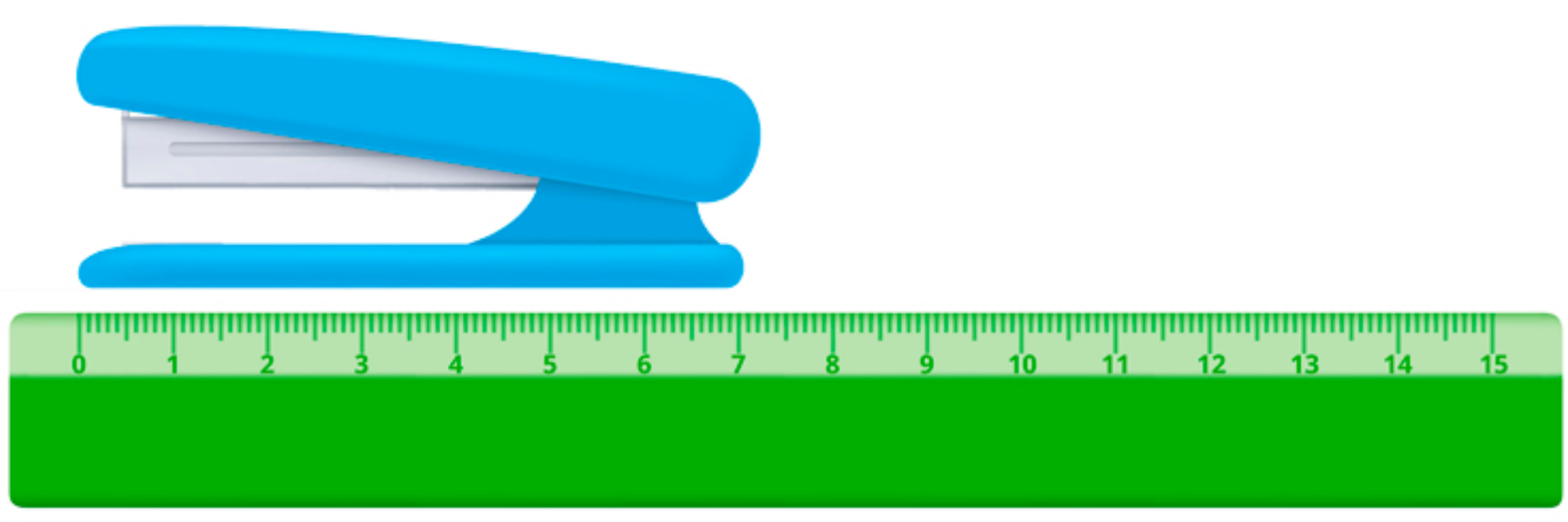

..... cm
centimètres

MÔMES par PARENTS